ЗАВДАННЯ № 1 Точкове квадратичне апроксимування функцій однієї змінної засобами табличних редакторів (зокрема, MS Excel). Вибір емпіричної функції засобами табличного редактору

§1 Завдання для виконання

Вибір емпіричної функції засобами табличного редактору

1, а. Внести дані відповідно до Вашого варіанту до табличного редактору.

1, б. Побудувати точковий графік (як приклад, див. рис 1.1 (а)).

1, в. Побудувати лінію тренда. Помістити на діаграму рівняння лінії тренда і значення достовірності апроксимації.

1, г. Змінюючи параметри лінії тренда, обрати ту, що має найближче до одиниці значення достовірності апроксимації.

Реалізація МНК засобами табличних редакторів

2. Доповнити таблицю табличного редактора відповідно до теоретичної частини.

3. Для розв'язання застосувати один із способів реалізації методу найменших квадратів, викладених в теоретичній частині. Знайти апроксимуючу функцію за допомогою МНК. Її графік зобразити на тій самій діаграмі, що була побудовано для пошуку лінії тренда.

4. За допомогою табличного редактора знайти значення квадратичного відхилення.

5. Порівняти рівняння апроксимуючої функції з рівнянням лінії тренда.

§2 Варіанти практичного завдання №1 [Ошибка! Источник ссылки не найден.**]**

Номер Вашого варіанта визначається як залишок від ділення на 10 порядкового номера Вашого ПІБ в журналі академгрупи. (Якщо залишок дорівнює 0, то Ваш варіант – 10.)

Через s позначено число, що дорівнює 0, якщо Ваше ПІБ має номер в журналі академгрупи ДЕННОЇ форми навчання від 1 до 10;
1 – номер в списку для ДЕННОЇ форми навчання від 11 до 20;
2 – номер в списку для ЗАОЧНОЇ форми навчання від 1 до 10;
3 – номер в списку для ЗАОЧНОЇ форми навчання від 11 до 20

Вимірювання температури корпусу працюючого агрегату, проведене з інтервалом 5 хвилин, дало наступні результати

Варіант 1

X	0	5	10	15	20	25
Y	$21+s$	$39+s$	$51+s$	$63+s$	$70+s$	$90+s$

Варіант 2

X	1	6	11	16	21	26

Y	$10+s$	$37+s$	$19+s$	$61+s$	$68+s$	$90+s$

Значення питомої електропровідності у скла залежно від температури X визначається таблицею

Варіант 3

X	14.5	30	64.5	74.5	86.7	94.5
Y	$0+s$	0.004	0.018	0.029	0.051	0.073

Варіант 4

X	42	53	61	74	83	90
Y	$0.005+\frac{s}{100}$	$0.011+\frac{s}{100}$	$0.023+\frac{s}{100}$	$0.027+\frac{s}{100}$	$0.063+$ $+\frac{s}{100}$	$0.0125+$ $+\frac{s}{100}$

Кількість Y речовини, (%), що залишився в системі через X хвилин від початку хімічної реакції, визначається таблицею.

Варіант 5

X	7	12	17	22	27	32	37
Y	$83.7+s$	$72.9+s$	$63.2+s$	$54..7+s$	$47.5+s$	$41.4+s$	$36.3+s$

Варіант 6

X	2	4	6	8	10	12	14
Y	$65.4+s$	$44.7+s$	$38.0+s$	$35.3+s$	$32.8+s$	$31.2+s$	$30.4+s$

На хімічному виробництві протягом п'яти робочих змін отримані наступні дані залежності виходу продукту Y (кг/год) від температури реакції X.

Варіант 7

X	51	32	80	73	64	45	83
Y	$52.7+s$	15.2	$89.5+s$	$94.8+s$	$76+s$	$39.3+s$	$114.8+s$

Варіант 8

X	28	35	40	29	53	58
Y	$5.3+s$	$20.7+s$	$21.7+s$	$9.2+s$	$55.4+s$	$64.3+s$

Для дослідження залежності тиску Y насиченої пари (Н/см) від питомої об'єму X ($м^3$/кг) складена таблиця даних.

Варіант 9

X	3.33	1.63	0.87	0.42	0.27	0.17

Y	$0.48+\frac{s}{10}$	$1.03+\frac{s}{10}$	$2.02+\frac{s}{10}$	$4.25+\frac{s}{10}$	$7.16+\frac{s}{10}$	$11.5+\frac{s}{10}$

Варіант 10

X	7.4	10.0	12.8	20.0	26.0	32.0
Y	$16.3+s$	$15.2+s$	$14.5+s$	$13.5+s$	$13.1+s$	$12.8+s$

§3 Методичні рекомендації щодо виконання практичного завдання №1

Задача 1.1 Виконати завдання, надані в ПЗ 1 відповідно до таблиці

X	7	12	17	22	27	32	37
Y	83	74	60	51	45	41	37

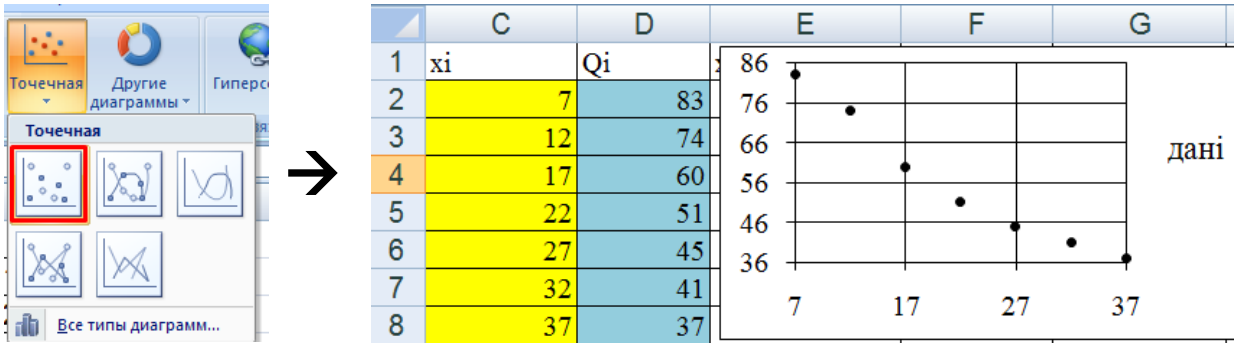

Рис. 1.3

Розв'язання. Дані, що підлягають апроксимації, розміщено в таблиці MS Excel в комірках C2:D8 (рис. 1.3). Для побудови точкового графіка потрібно у вкладці меню MS Excel в блоці «*Диаграма*» обрати «*Точечная*». Далі можна обрати вигляд графіка такий, як позначено на рис. 1.2. Результуючим буде, наприклад, графік, зображений на рис. 1.3, який відповідає даним, розміщеним в комірках C2:D8.

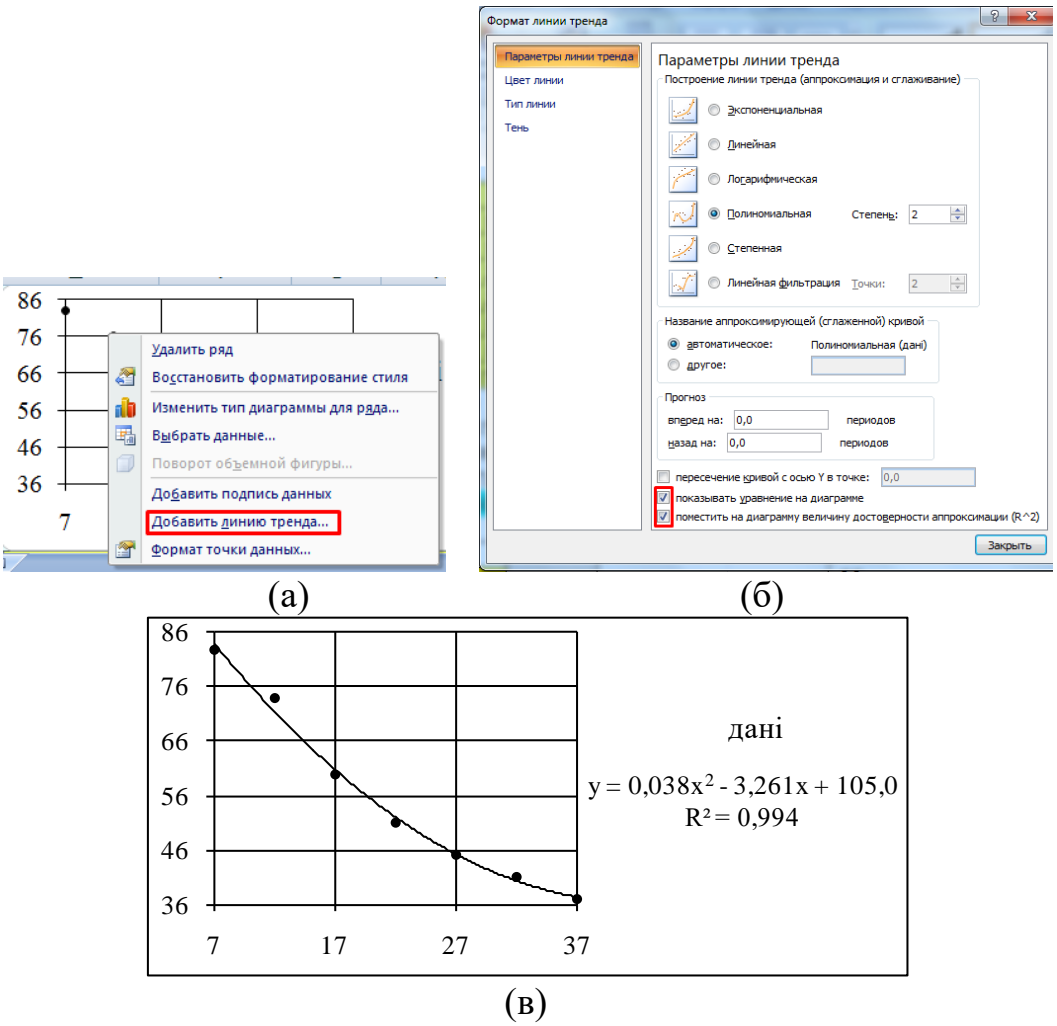

Рис. 1.4

Щоб **додати до діаграми лінію тренда**, клацніть правою кнопкою миші на будь-яку точку графіка і у спадному меню оберіть «*Добавить линию тренда*» (див. рис. 1.4 (а)). Після цього у вікні форматування лінії тренда оберіть параметри лінії тренда і поставте прапорці на «*Показывать уравнение на диаграмме*» і «*Поместить на диаграму величину достоверности аппроксимации (R^2)*» (див. рис.1.4 (б)). На рис. 1.4 (в) наведено результат побудови.

Змінюючи параметри лінії тренда, можна обрати ту, що має найближче до одиниці значення достовірності апроксимації. У даному випадку вхідних даних такі значення рівні для поліноміальної лінії тренда степеня 2 і 3, а для 4 – дорівнює майже 1. Однак для такої кількості даних степінь 4 невиправданий для апроксимації. Отже, обираємо степінь 2.

Реалізація I способу в MS Excel. Заповнюємо таблицю Excel відповідно зо табл. 1.1 (див рис. 1.5). Утворюємо матриці Z і B у позначеннях формул (1.9) і розміщуємо в комірках B11:E13.

	A	B	C	D	E	F	G	H	I	J	K	
1			xi	Qi	xi^2	xi^3	xi^4	xi*Qi	Qi*xi^2			
2		1	7	83	49	343	2401	581	4067			
3		1	12	74	144	1728	20736	888	10656			
4		1	17	60	289	4913	83521	1020	17340			
5		1	22	51	484	10648	234256	1122	24684			
6		1	27	45	729	19683	531441	1215	32805			
7		1	32	41	1024	32768	1048576	1312	41984			
8		1	37	37	1369	50653	1874161	1369	50653			
9	Summ	7	154	391	4088	120736	3795092	7507	182189			
10			матриця Z		права частина B							
11	система	7	154	4088	391		3.642971429	-0.353257	0.007314286		105.0829	c
12		154	4088	120736	7507	Z^(-1)	-0.35325714	0.038305	-0.0008381	Z^(-1)*B	-3.261429	b
13		4088	120736	3795092	182189		0.007314286	-0.000838	1.90476E-05		0.038571	a
14								Зворотня матриця				

Рис. 1.5

Для того, щоб застосувати формулу (1.10), потрібно знайти зворотну матрицю, а потім добуток матриць.

Зворотну матрицю можна знайти, виділивши діапазон, що відповідає розміру матриці Z, у даному випадку це G11:I13. В категоріях майстра функції обираємо «*Математические*», а в списку вибору функції – «**МОБР**» (рис. 1.6, (а)). У вікно майстра функції вносимо діапазон, де розміщені елементи матриці, яка потребує обертання. У даному випадку B11:D13 (рис. 1.6, (б)).

<u>УВАГА!!!</u> Для заповнення діапазону G11:I13 елементами зворотної матриці потрібно після одночасного натискання клавіш **Ctrl+Shift** клацнути на **Enter**. Та сама дія виконується і при використанні функцій МОБР, МУМНОЖ, ТРАНСП та ін.

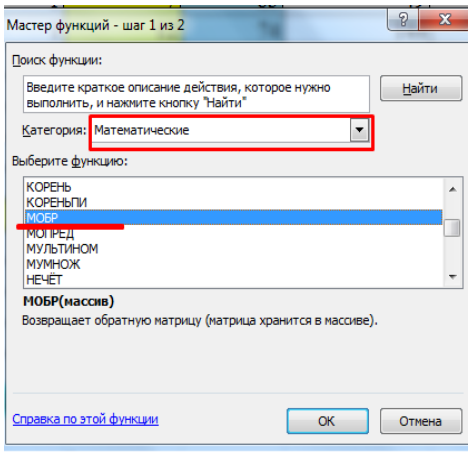

(а)

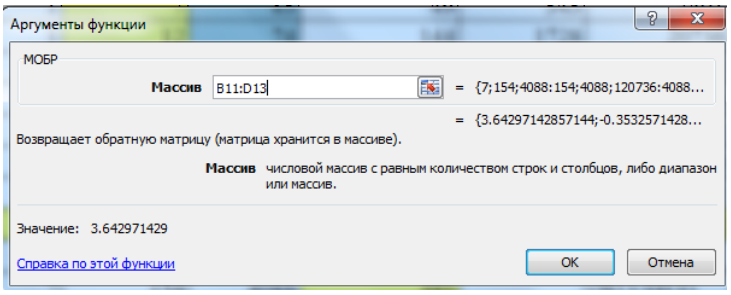

(б)

Рис. 1.6

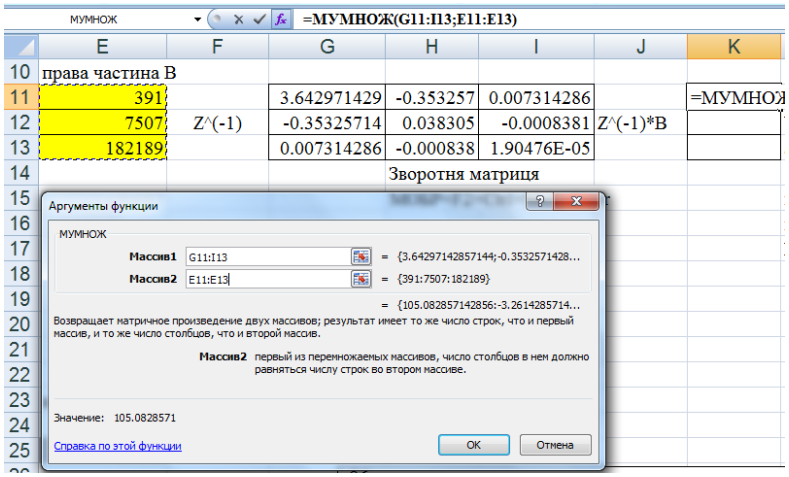

Рис. 1.7

Щоб знайти добуток матриць, потрібно застосувати функцію **МУМНОЖ** (див рис. 1.7). В результаті отримаємо шуканий набір коефіцієнтів a, b, c (див рис. 1.5, комірки K11:K13).

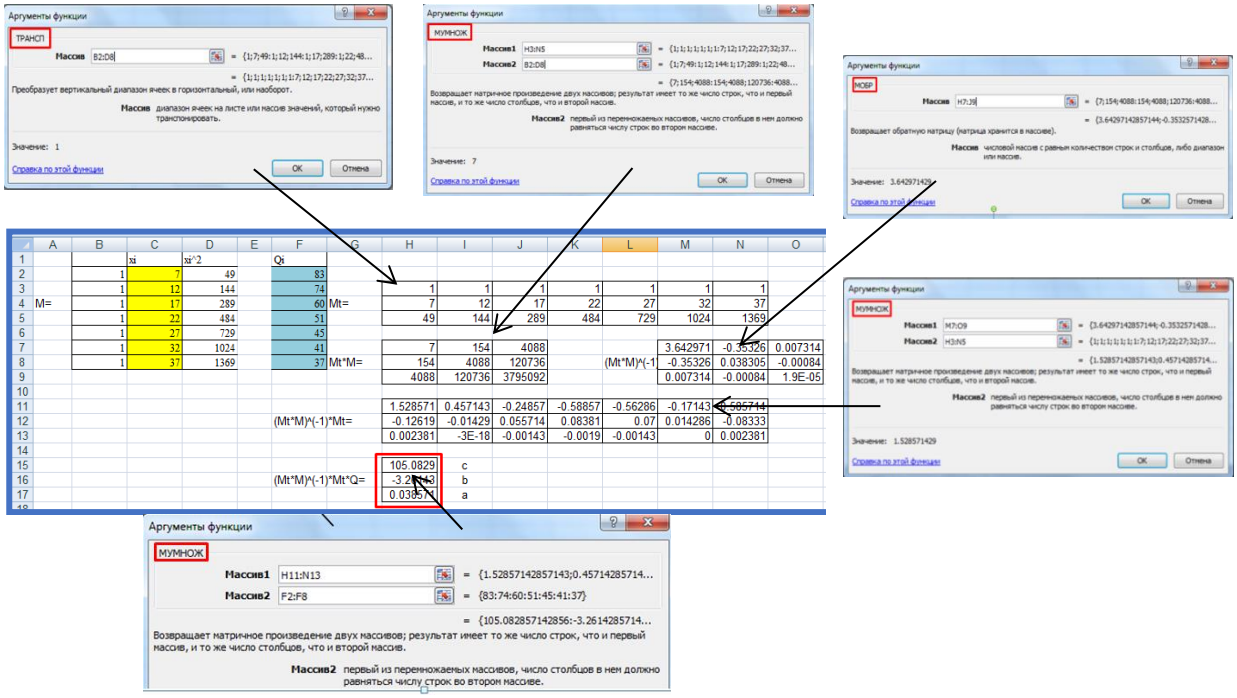

Рис. 1.8

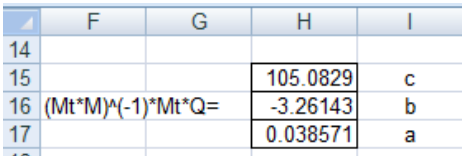

Рис. 1.9

Реалізація II способу в MS Excel. Для застосування формули (1.13) можна поступово використати функції **ТРАНСП, МУМНОЖ** та **МОБР** до матриць M і Q. Сукупність дій показано на рис. 1.8 з результатом на рис. 1.9.

Порівнюючи значення параметрів a,b,c апроксимуючої функції $y = ax^2 + bx + c$ (див. рис. 1.5 і рис. 1.9) з відповідними коефіцієнтами лінії тренда, приходимо до висновку про високу узгодженість результатів.

Для обчислення **квадратичного відхилення** заповнюємо дані за зразком рис. 1.10. Діапазон A18:A24 заповнюємо абсцисами вхідних даних, діапазон D18:D24 – ординатами. До комірки B18 вносимо формулу

=$D$15*A18^2+$C$15*A18+$B$15

До комірки D18 – формулу і

=(B18-C18)^2

Дані формули копіюються до комірок B19:B24 і D19:D24 за допомогою маркера заповнювання.

	A	B	C	D	E
15		105.0828571	-3.2614286	0.038571429	
16		c	b	a	
17	xi	a*xi^2+b*xi+c	Qi	(a*xi^2+b*xi+c-Qi)^2	
18	7	84.14285714	83	1.306122449	
19	12	71.5	74	6.25	
20	17	60.78571429	60	0.617346939	
21	22	52	51	1	
22	27	45.14285714	45	0.020408163	
23	32	40.21428571	41	0.617346939	кв. откл.
24	37	37.21428571	37	0.045918367	9.857143

Рис. 1.10

Значення квадратичного відхилення знаходимо підсумовуванням елементів діапазону D18:D24. Результат вносимо до комірки E24, куди вписуємо формулу

=СУММ(D18:D24).

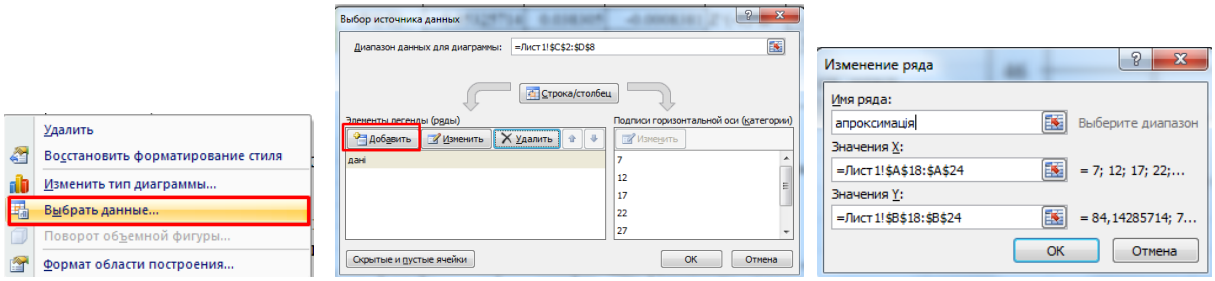

Відповідно до діапазону A18:B24 (див. рис. 1.10) додаємо на діаграму **графік апроксимуючої функції** $y = ax^2 + bx + c$ (штрихова лінія на рис. 1.13). Реалізацію процесу обчислень продемонстровано на рис. 1.11:

✓ правою кнопкою миші потрібно клацнути по діаграмі → у спадному меню клацнути «*Выбрать данные*» (рис. 1.11 (а)) → у вікні вибору джерела даних клацнути «*Добавить*» (рис. 1.11 (б)) → у вікні зміни ряду внести відповідні діапазони даних (рис. 1.11 (в)).

а б в

Рис. 1.11

Форматувати ряд даних побудованого графіка можна такими діями: клацнути по цьому графіку правою кнопкою миші і у спадному меню обрати «*Формат ряду даних*» (рис. 1.12 (а)) → у вікні формату ряду даних у вкладниці «*Цвет линии*» поставити прапорець «*Сплошная линия*» (рис. 1.12 (б)) → у вкладниці «*Тип линии*» обрати потрібні параметри лінії, наприклад, як показано на рис. 1.12 (в) → краще зняти маркер на графіку спочатку через

вкладку «*Цвет маркера*» (рис. 1.12 (г)) →, а потім можна ще прибрати лінію маркера через вкладнику «*Тип линии маркера*», обравши «*Нет линии*».

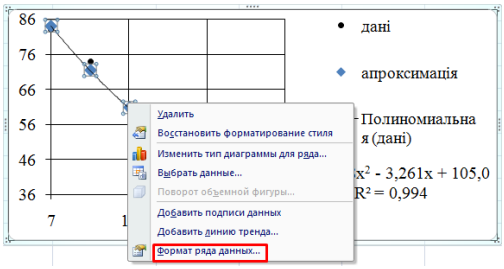

а

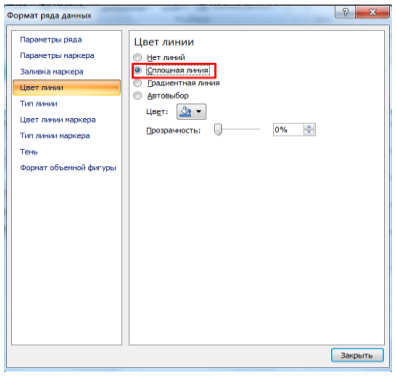

б

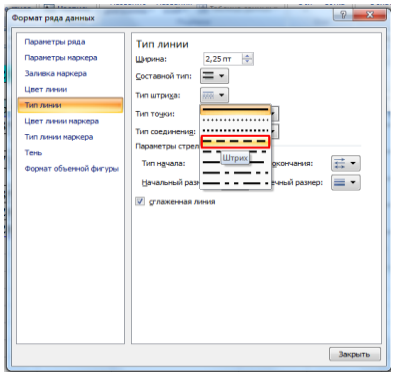

в

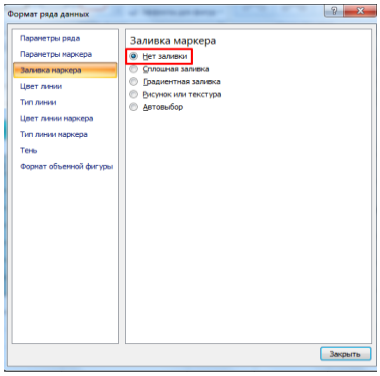

г

Рис. 1.12

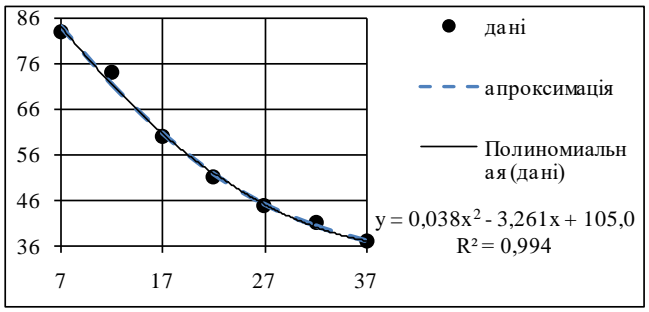

Рис. 1.13

Зауваження. МНК може бути реалізованим з використанням інструмента «*Поиск решения*» в табличному процесорі MS Excel на основі таблиці, аналогічній до рис. 1.10. Самостійна реалізація зазначеного завдання буде нагороджена додатковими балами.