Завдання 5.

Визначити які конструкції відцентрових насосів показано на наступних схемах.

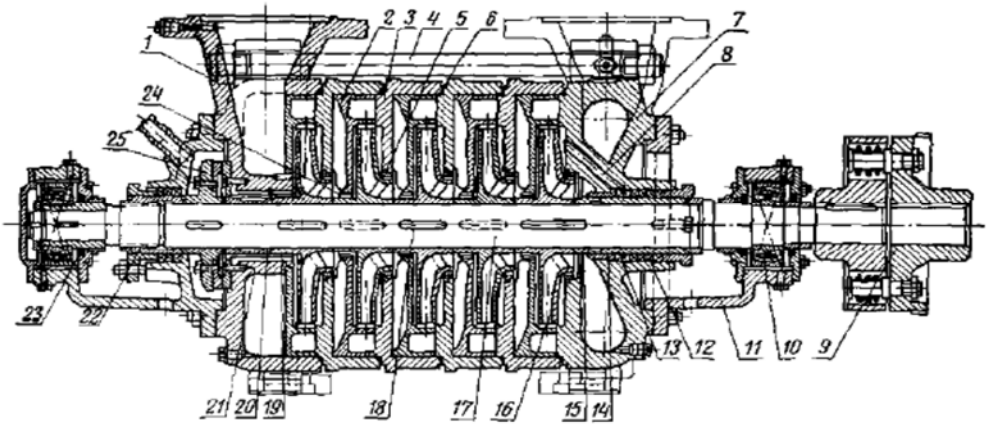

Схема 1

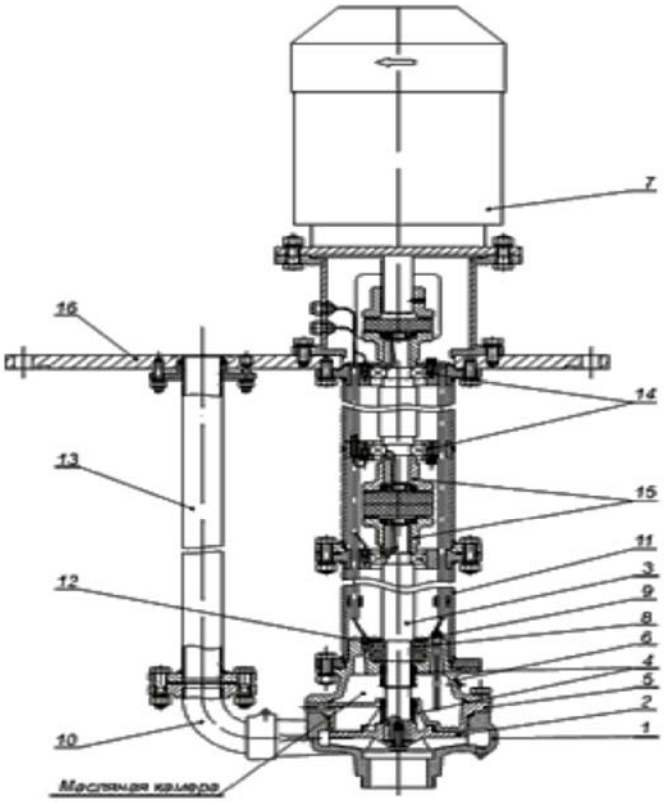

Схема 2

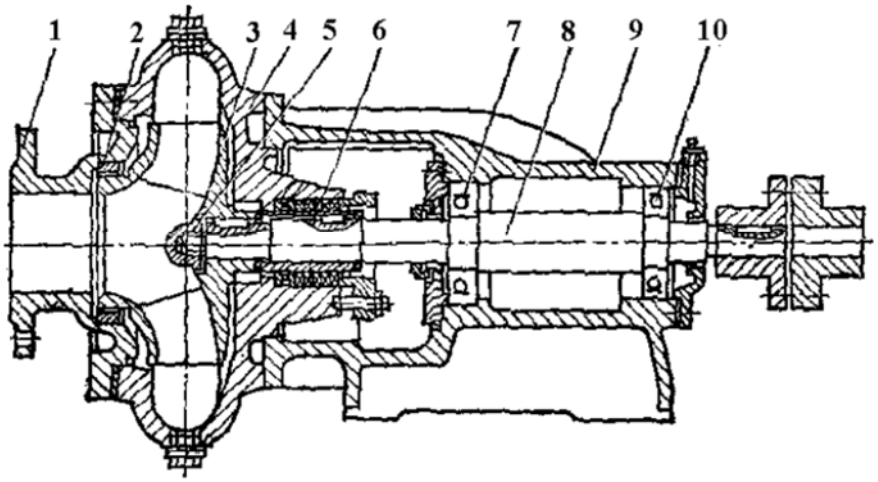

Схема 3

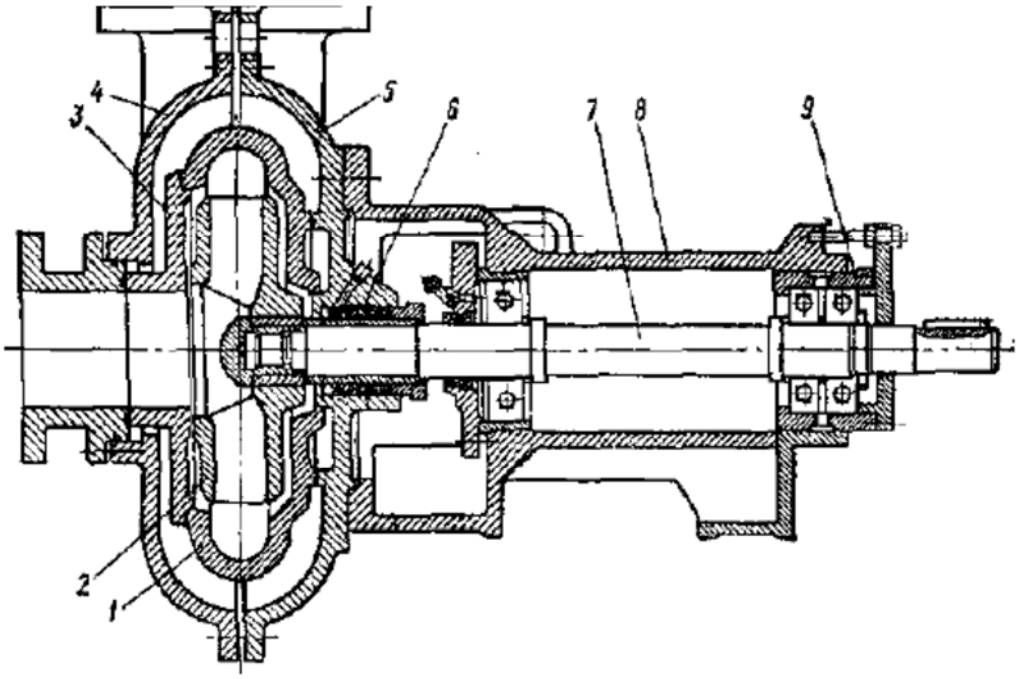

Схема 4

Інформація до розв'язання:

Дати стислу інформацію по кожній схемі щодо типу насосу, області застосування, характерних особливостей конструкції.

Література

1. Герасимов Г.Г. Гідравлічні та аеродинамічні машини : підручник. Рівне : НУВГП, 2008. 241 с.
2. Тугай А.М., Орлов В.О. Водопостачання: підручник. Київ: Вища школа, 2008. 735 с.
3. Мандрус В.І. Гідравлічні та аеродинамічні машини (насоси, вентилятори, компресори): підручник. Львів: Вища школа, 2005.338 с.